4月　日（　）

紙を切って、いろいろな図形を作りましょう。

①

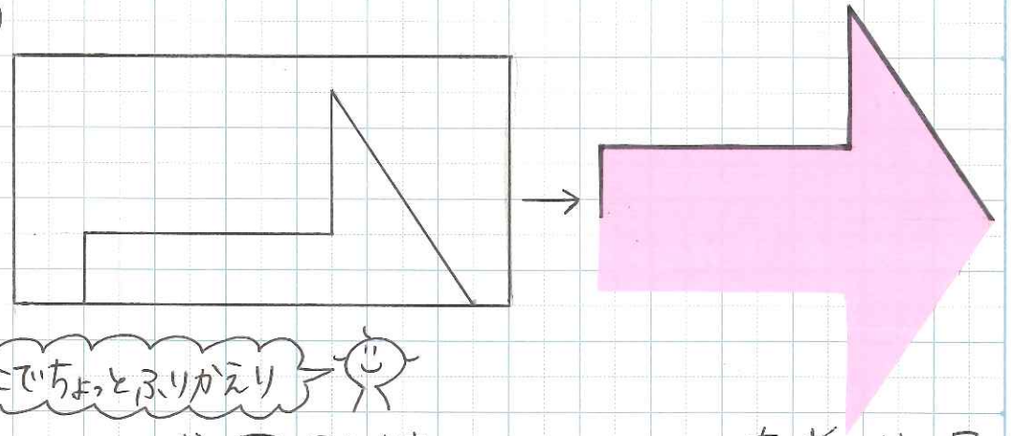

ここでちょっとふりかえり

＿＿＿な図形は＿＿＿を折り目にして二つ折りにすると、＿＿＿がぴったり重なる。

②自分で作った線対称な図形
（二つ折り）

③

㋐→Ⓒ

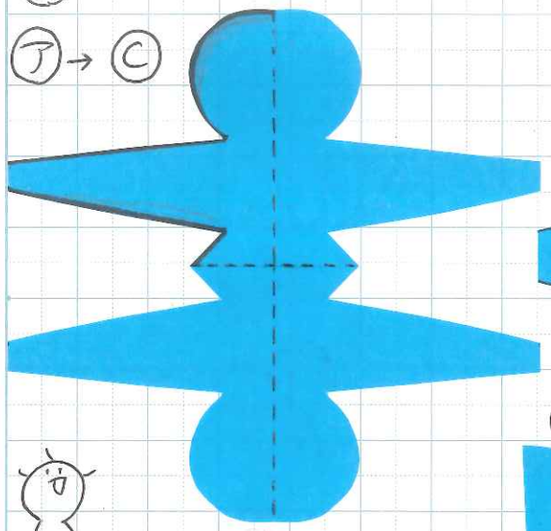

㋑→Ⓐ

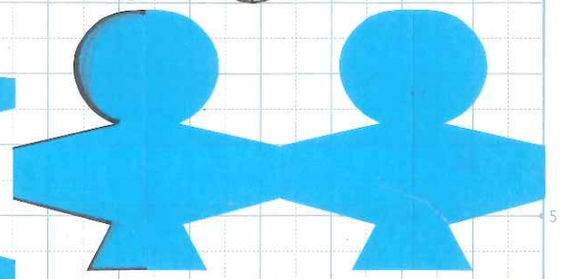

㋒→Ⓑ

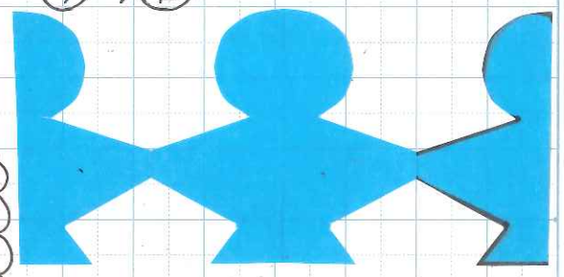

㋐（Ⓒ）の図形の＿＿＿は２本

④自分で作った図形
（いろいろな折り方）